数学補習授業５回目（その１）　　学籍番号(　　)　名前(　　)

1 例　右の図は $y=\sin\theta$ のグラフである。$A\sim D$ の値を求めよ。

$A=2\pi$，$B=\frac{\pi}{2}$，$C=1$，$D=-1$

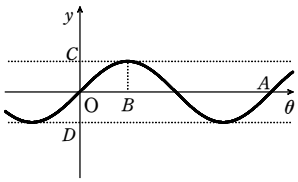

●右の図は $y=\cos\theta$ のグラフである。$A\sim D$ の値を求めよ。

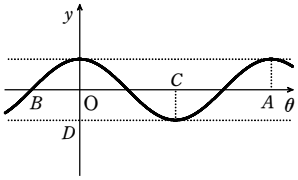

●右の図は $y=\tan\theta$ のグラフである。$A\sim D$ の値を求めよ。

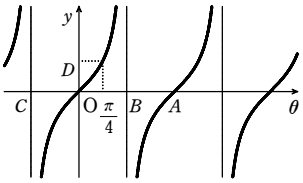

2 例　$y=\sin\left(\theta-\frac{\pi}{6}\right)$ のグラフをかけ。また，その周期を求めよ。

$y=\sin\left(\theta-\frac{\pi}{6}\right)$ のグラフは，$y=\sin\theta$ のグラフを，θ 軸方向に $\frac{\pi}{6}$ だけ平行移動したもので，次のようになる。周期は 2π である。

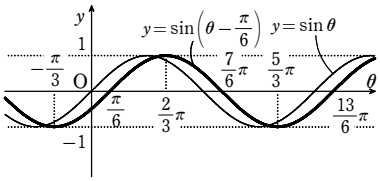

● $y=\sin\left(\theta-\frac{\pi}{2}\right)$ のグラフをかけ。また，その周期を求めよ。

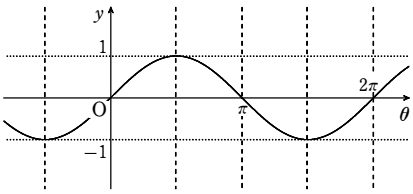

● $y=\cos\left(\theta+\frac{\pi}{4}\right)$ のグラフをかけ。また，その周期を求めよ。

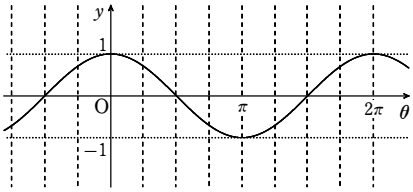

● $y=\tan\left(\theta-\frac{\pi}{2}\right)$ のグラフをかけ。また，その周期を求めよ。

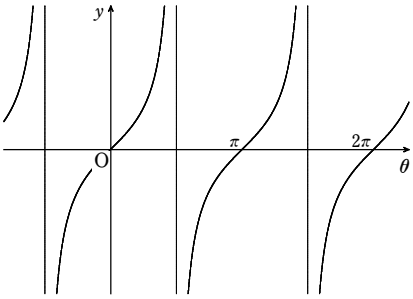

3 例　$y=\cos3\theta$ のグラフをかけ。また，その周期を求めよ。

$y=\cos3\theta$ のグラフは，$y=\cos\theta$ のグラフを，y 軸をもとにして θ 軸方向へ $\frac{1}{3}$ 倍に縮小したもので，次のようになる。

周期は　$2\pi\times\frac{1}{3}=\frac{2}{3}\pi$　である。

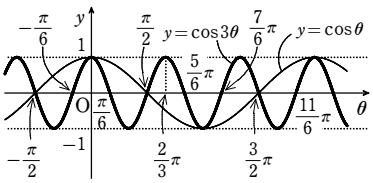

● $y=4\sin\theta$ のグラフをかけ。また，その周期を求めよ。

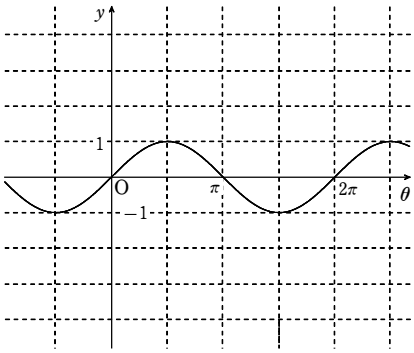

● $y=\frac{3}{2}\cos\theta$ のグラフをかけ。また，その周期を求めよ。

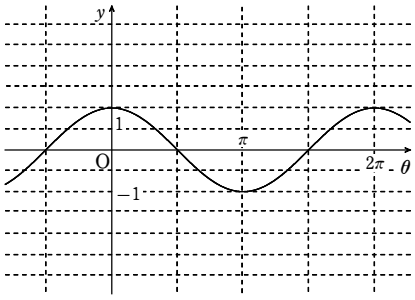

● $y=\sin4\theta$ のグラフをかけ。また，その周期を求めよ。

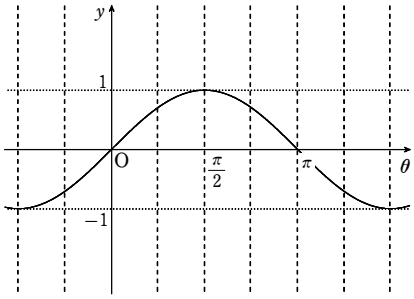